MAPA ČESKÉ REPUBLIKY A STÁTNÍ VLAJKA

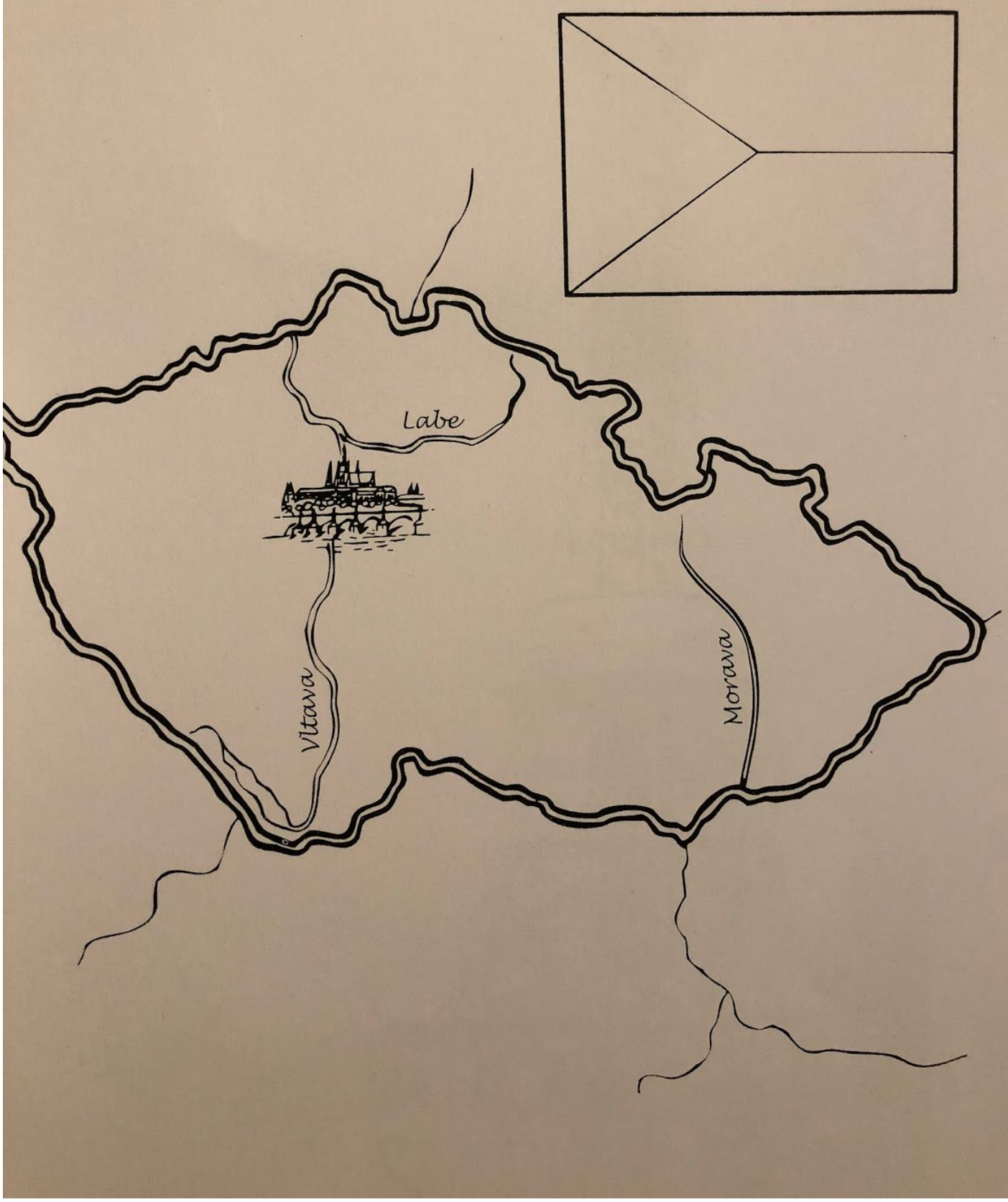

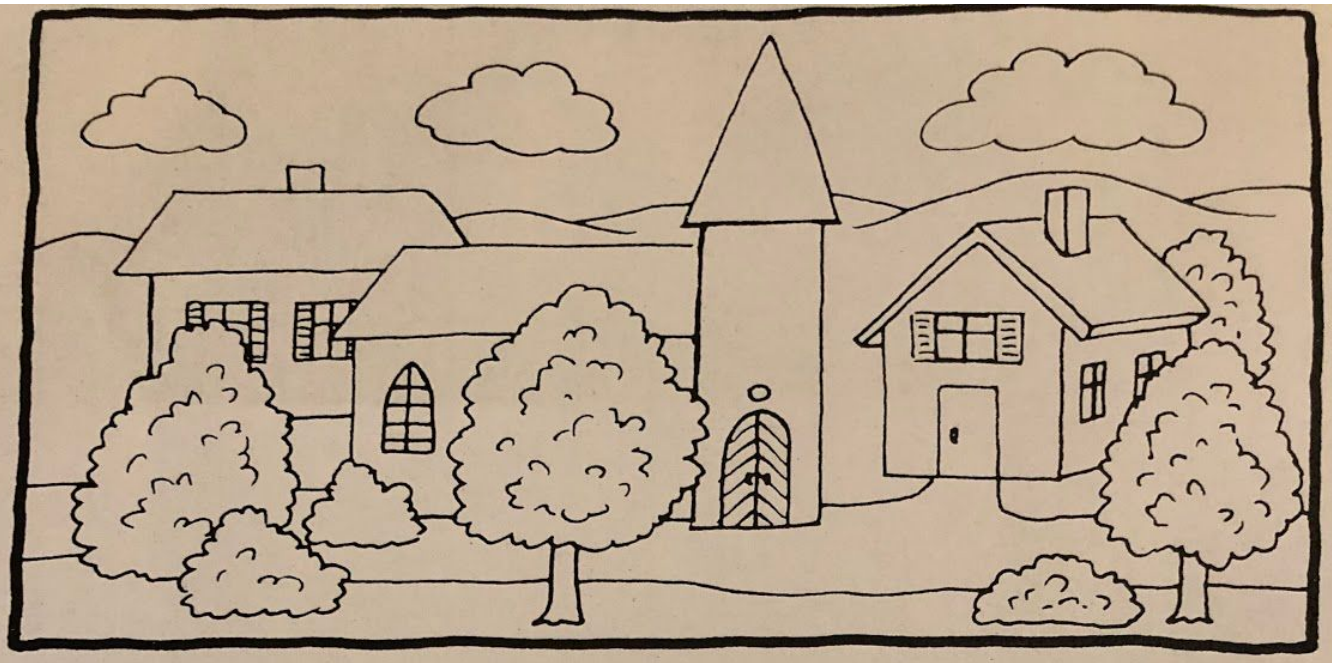

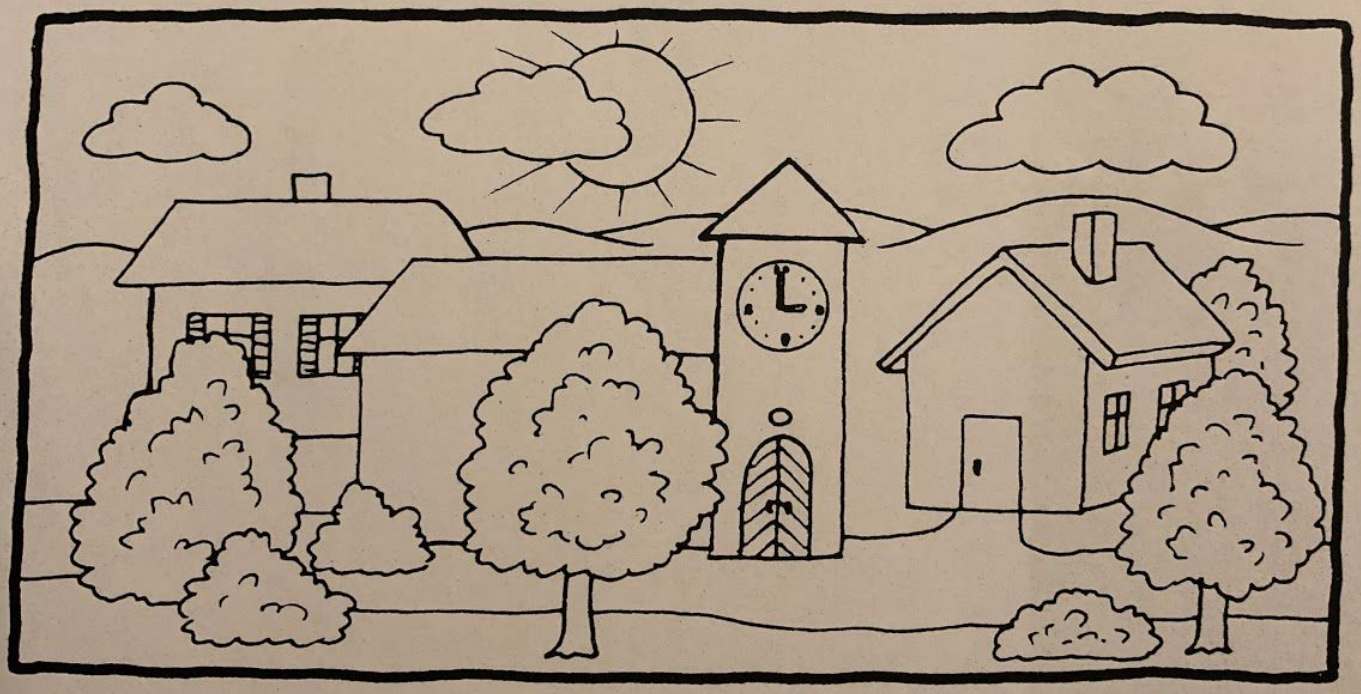

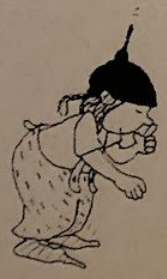

Oba obrázky jsou skoro stejné.
Najdeš pět rozdílů?
Zakroužkuj je na spodním obrázku.

Smíšek šlape po silnici.
K městu nebo k vesnici?

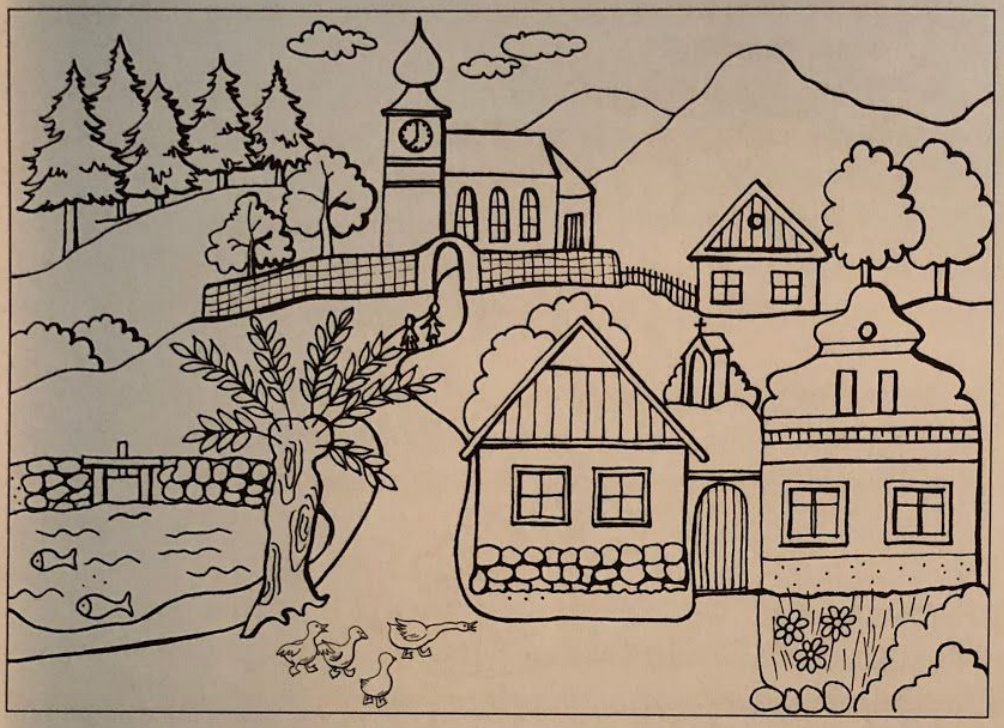

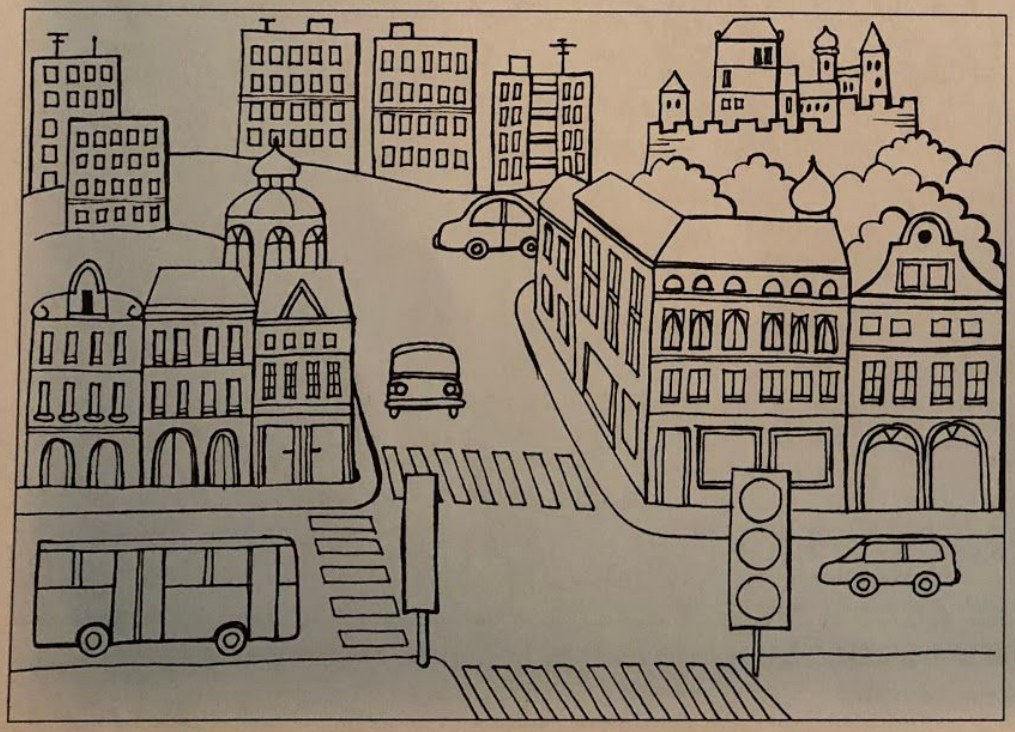

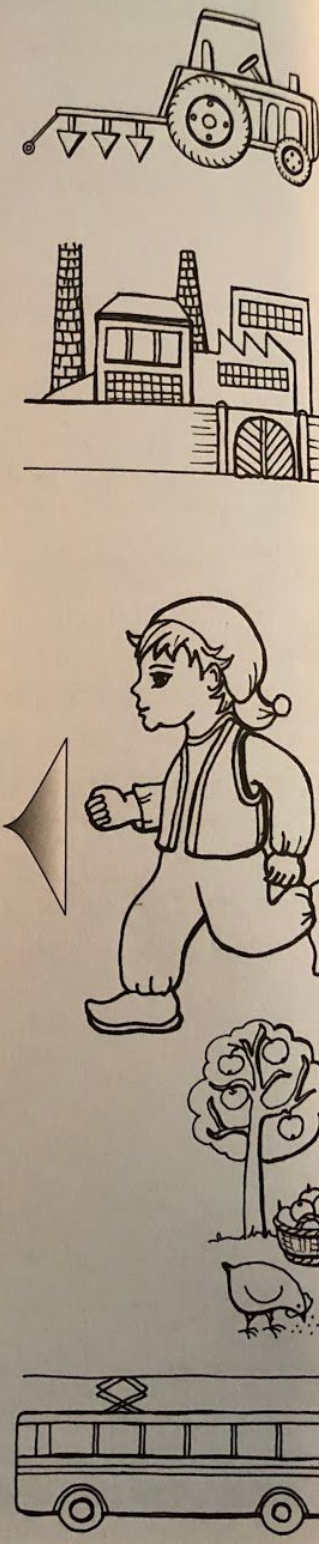

- V místě, kde žijí skřítkovi přátelé, bydlí ve vysokých domech i hodně jiných lidí.
  Přijel Smíšek za kamarády do města nebo na vesnici? Vybarvi vhodný obrázek.
- Z bočního sloupce připoj vždy ke vhodnému obrázku, co uvidíš častěji ve městě (na vesnici).

KUDY TEČE VODA?

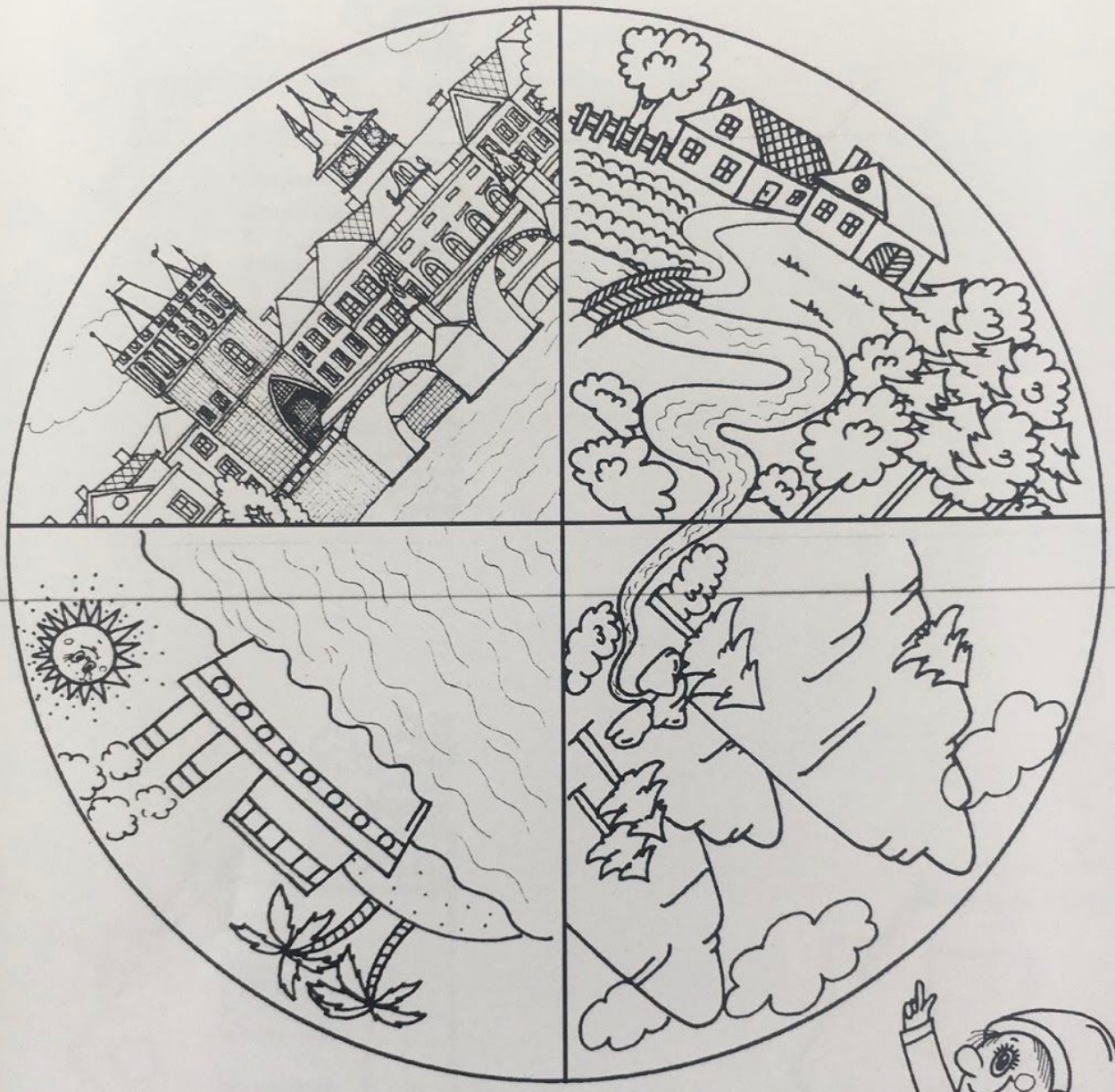

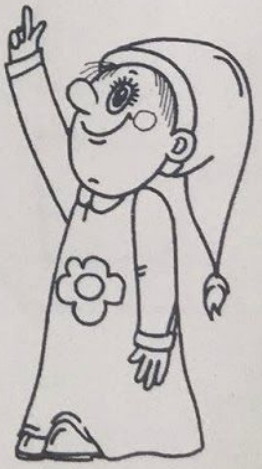

Znáš některou naši řeku? Kde pramení, kudy protéká, kam se vlévá